Série bleue - Espace et géométrie

LE PIRATE

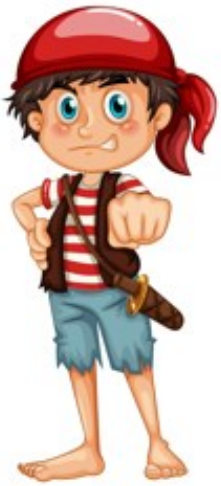

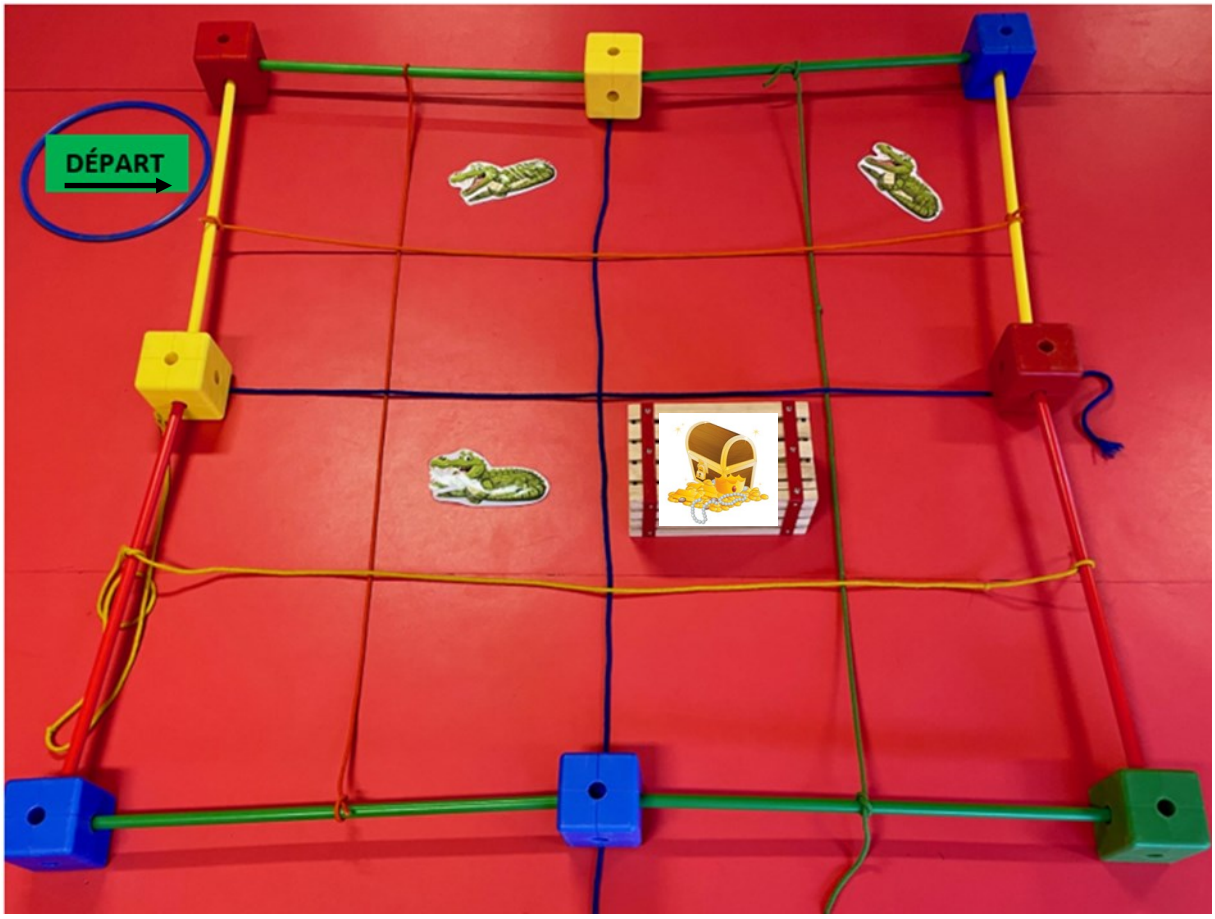

Jack le Pirate a volé la carte au trésor de Barbe Rousse.
Aide-le à retrouver le chemin du trésor en posant les six flèches DANS les cases.
Attention à ne pas te faire croquer par les crocodiles !

<u>Matériel</u> :

- un quadrillage de 16 cases
- 1 cerceau pour le départ
- 1 coffre au trésor (vrai coffre ou image en annexe 2)
- 3 image de crocodiles (annexe 2)
- 6 flèches (annexe 2)

Série bleue - Espace et géométrie

ANNEXE 1

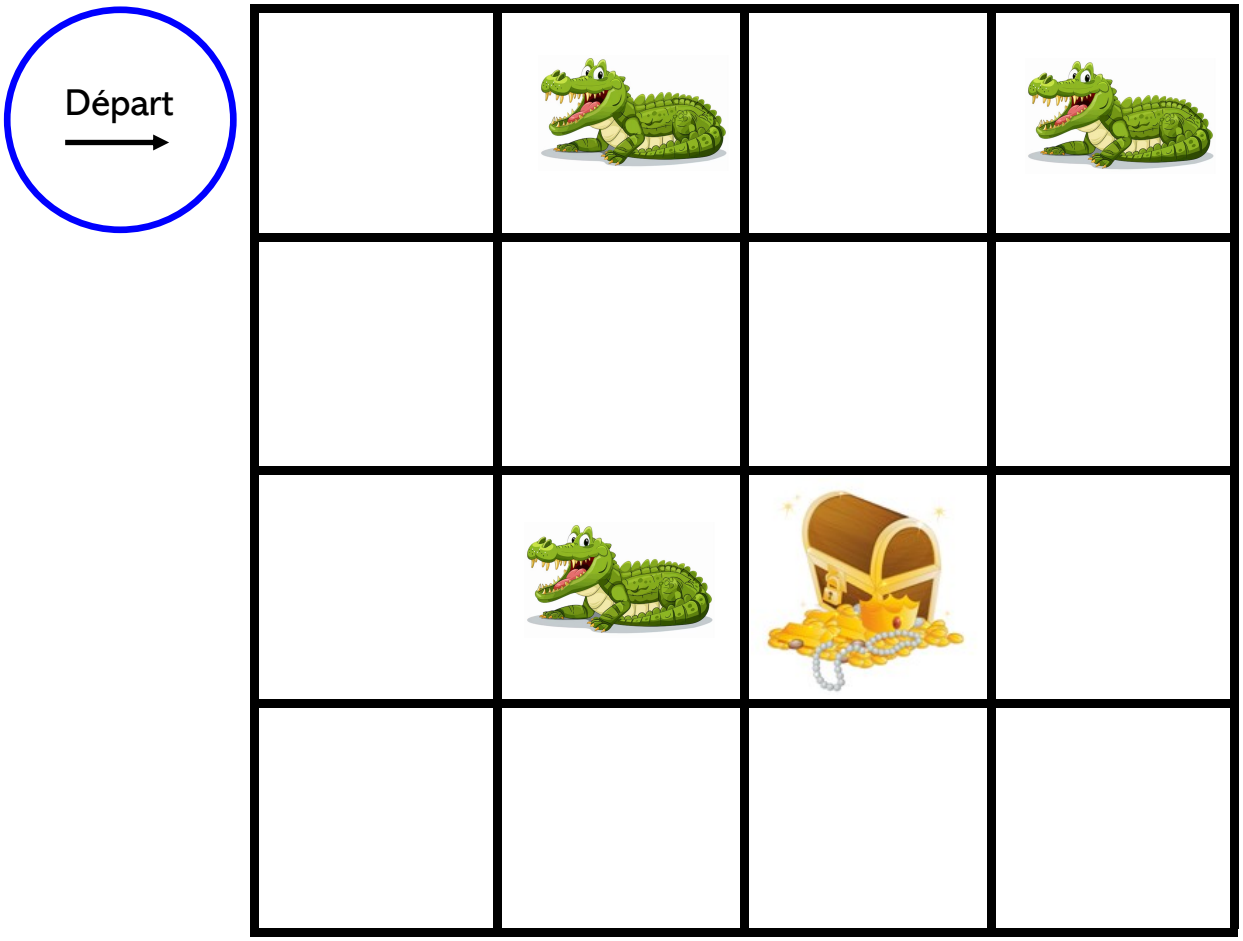

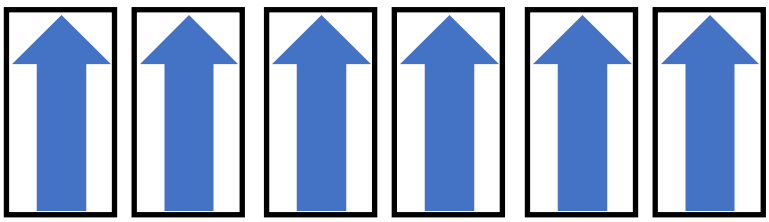

Ce quadrillage peut servir de document réponse.

Série bleue - Espace et géométrie

ANNEXE 2

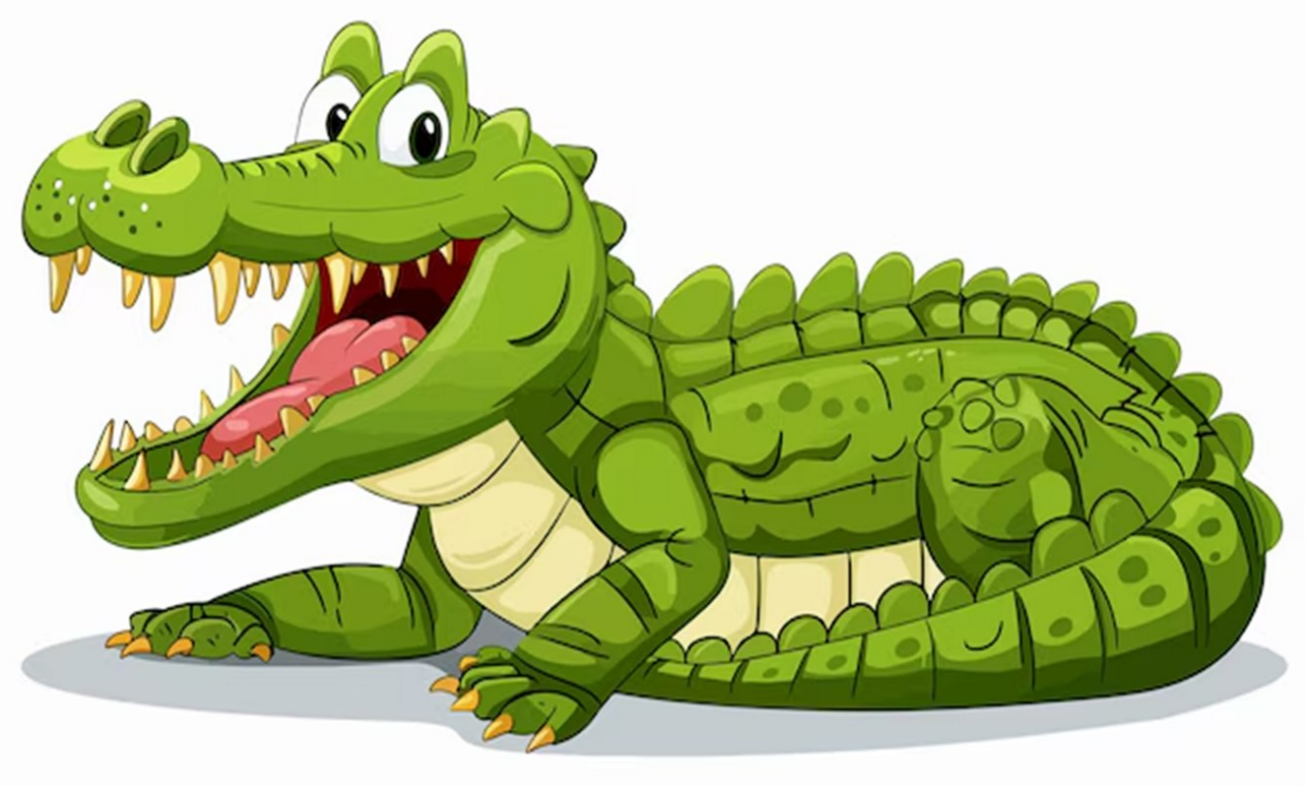

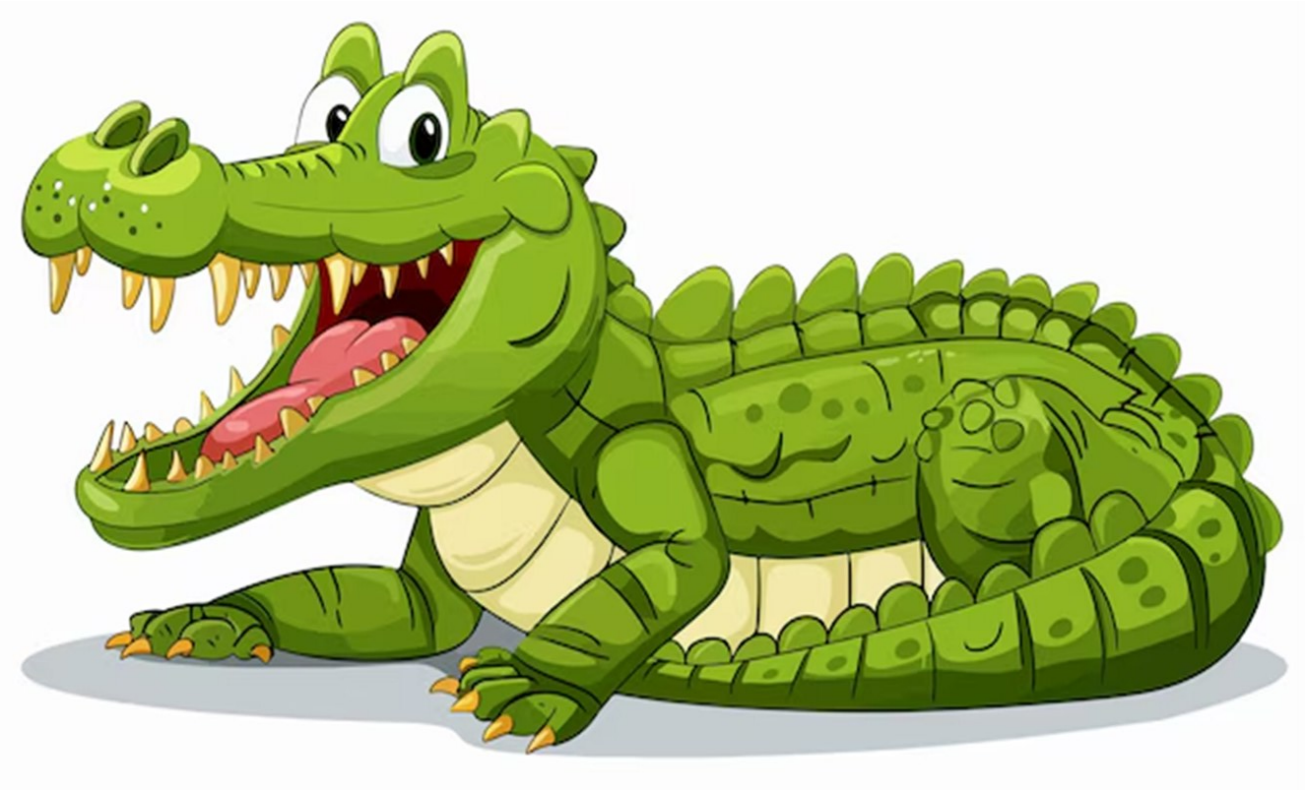

Série bleue - Espace et géométrie

ANNEXE 2

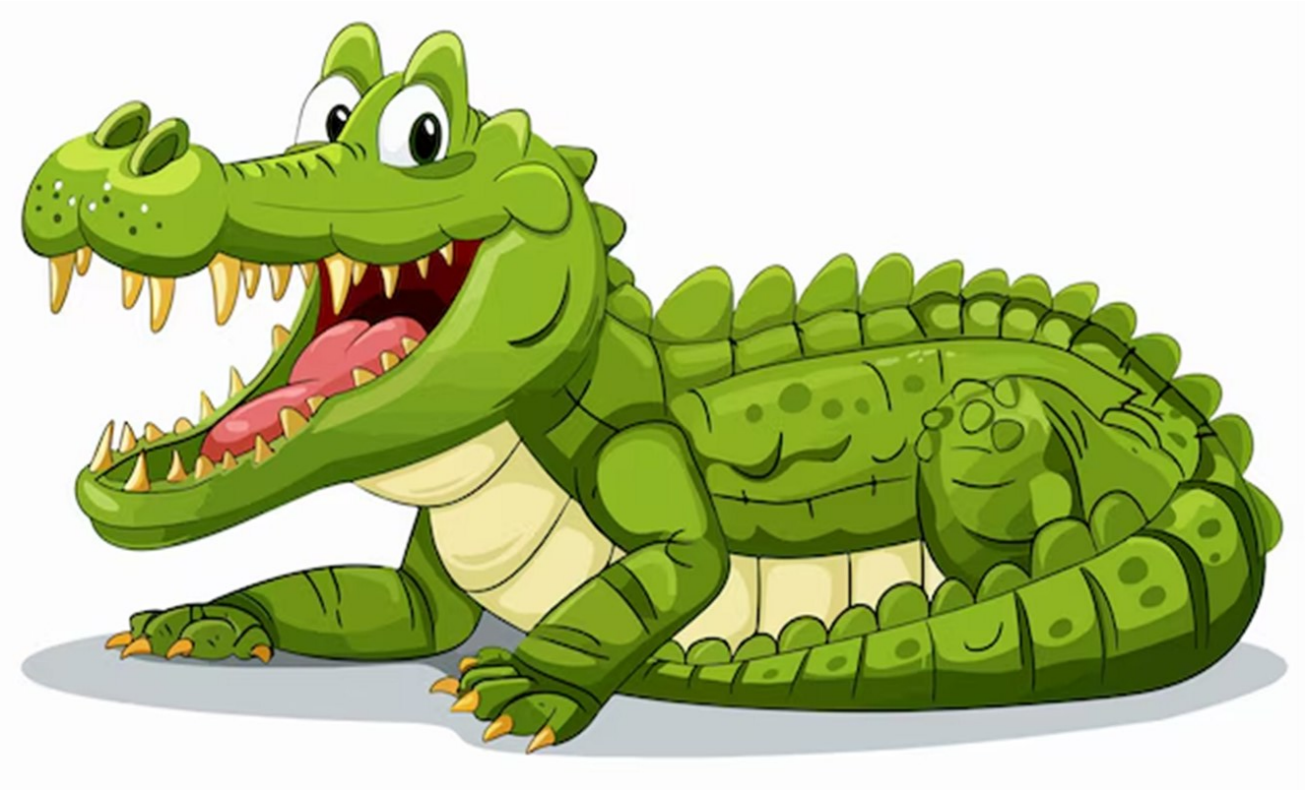

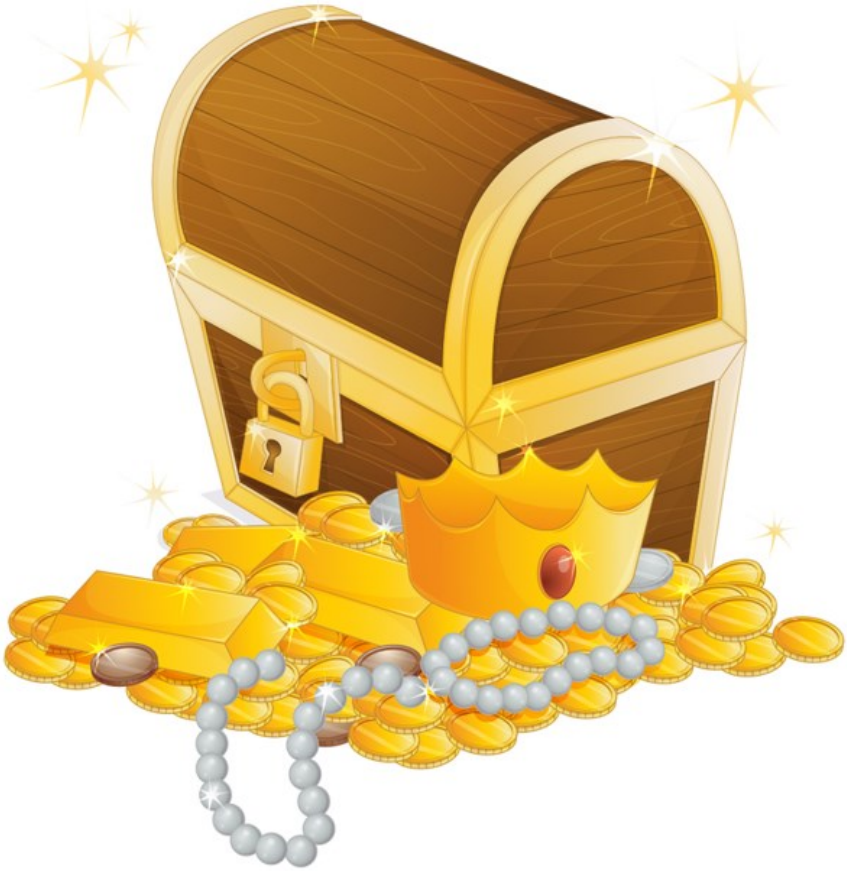

Série bleue - Espace et géométrie

ANNEXE 2

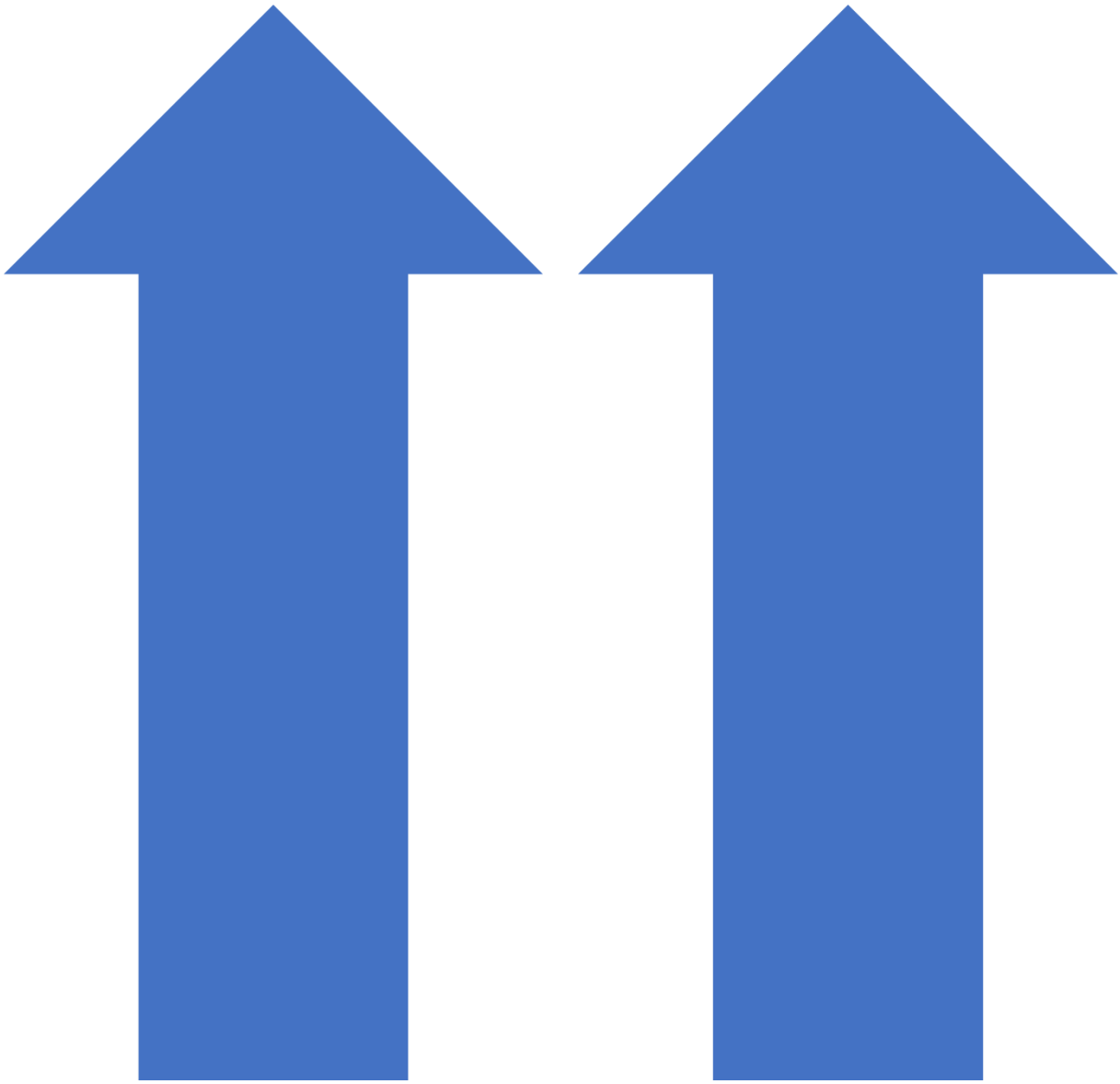

Série bleue - Espace et géométrie

ANNEXE 2

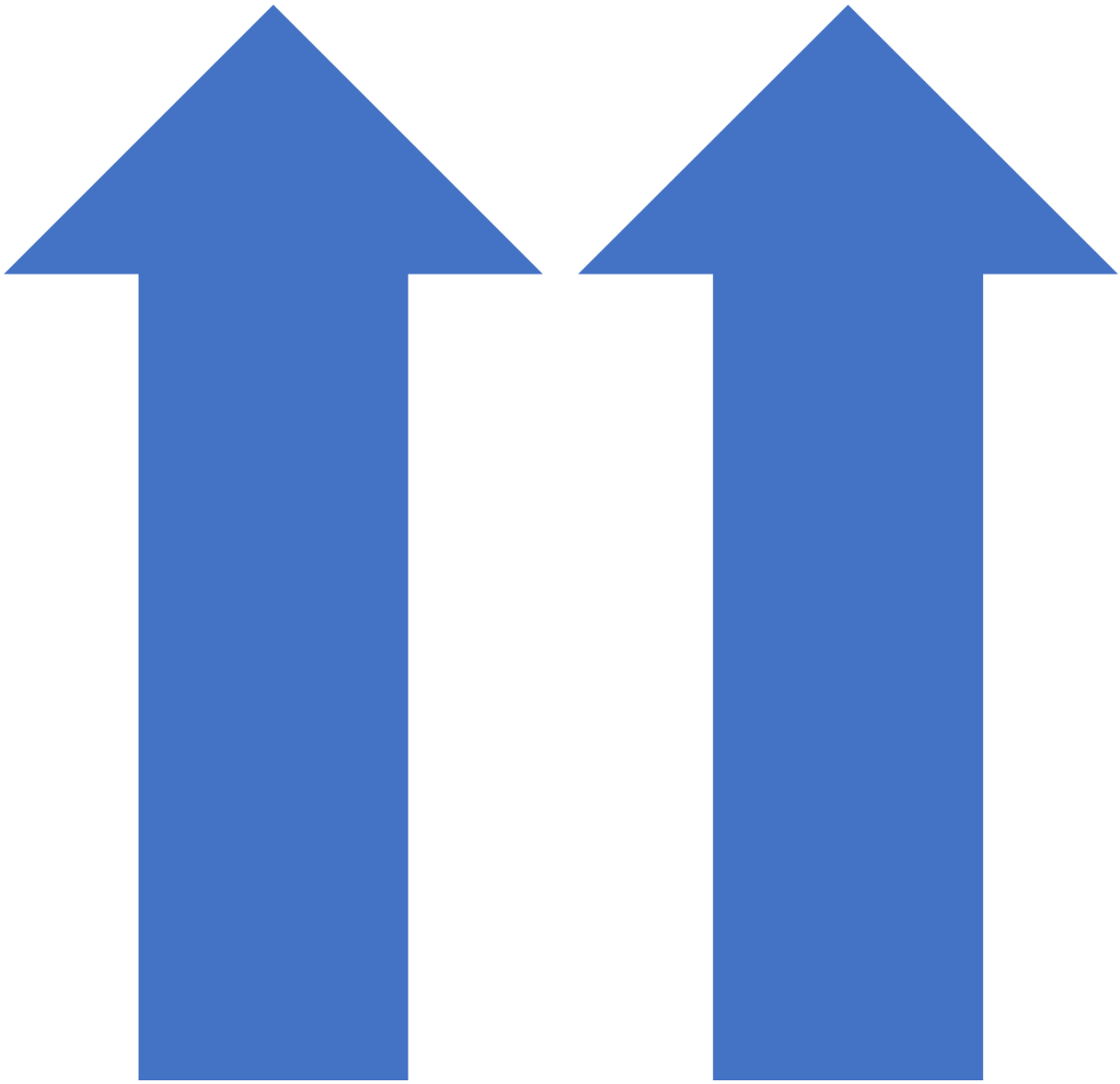

Série bleue - Espace et géométrie

ANNEXE 2

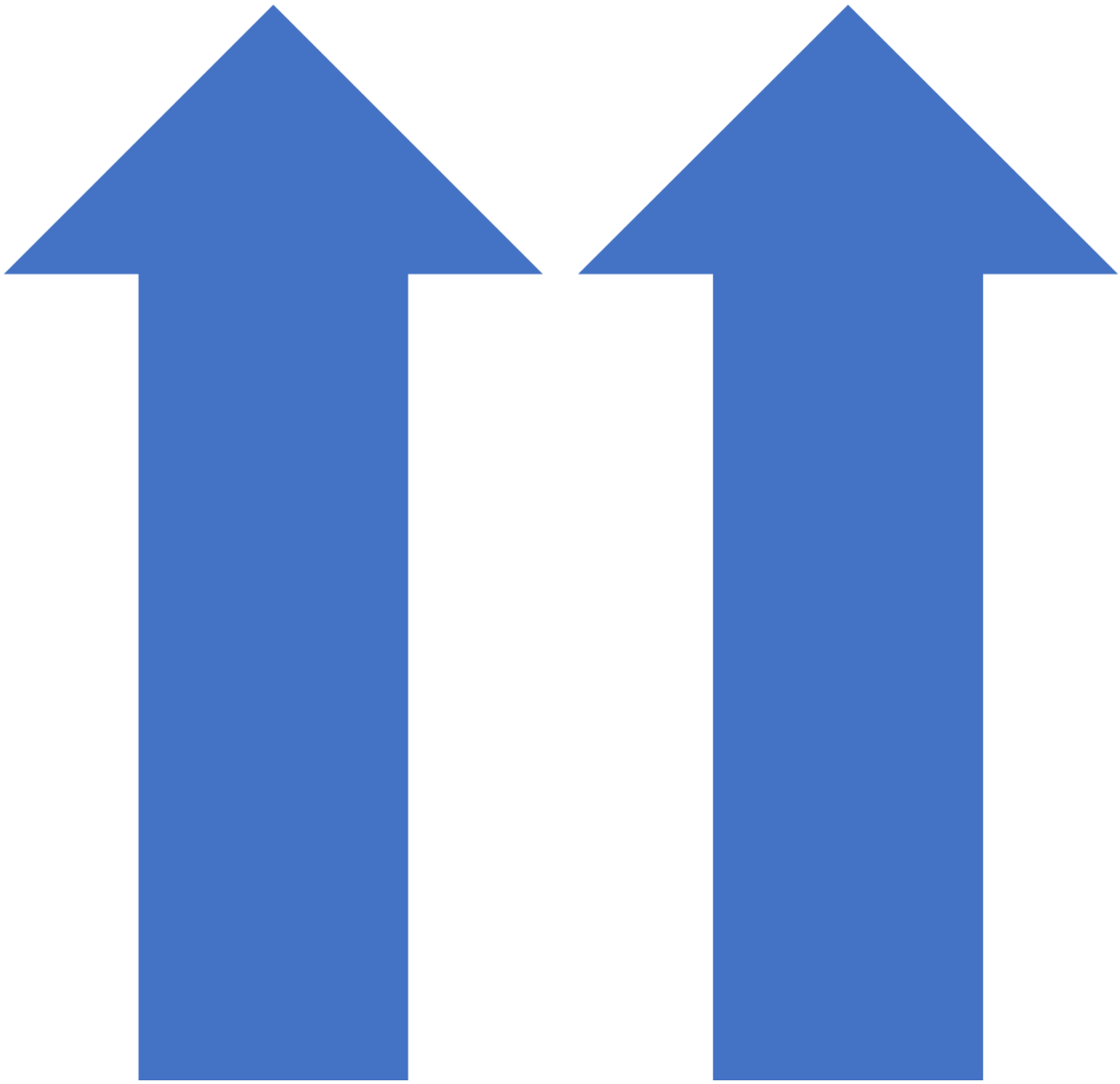