Série rouge - Nombres et calculs

LA CHOUETTE GOURMANDE

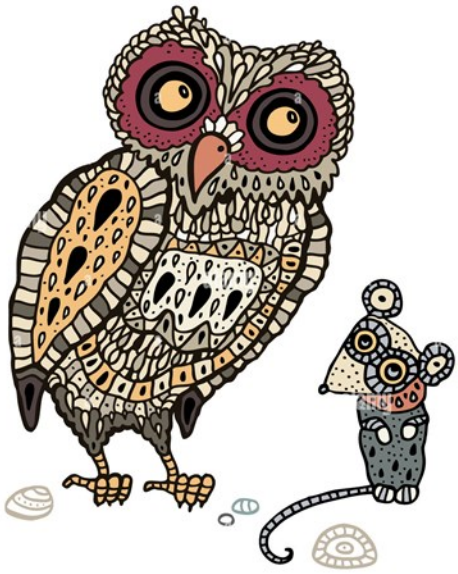

« Une chouette mange une souris le lundi.
Elle mange deux souris le mardi.
Elle mange trois souris le mercredi.
Elle mange quatre souris le jeudi.
Elle mange cinq souris le vendredi.
Elle mange six souris le samedi.
Elle mange sept souris le dimanche. »

Combien a-t-elle mangé de souris à la fin de la semaine ?

<u>Remarque</u>

Mettre à disposition une planche de souris à découper ou tout autre matériel en grande quantité (jetons), feuilles, crayons.

Série rouge - Nombres et calculs

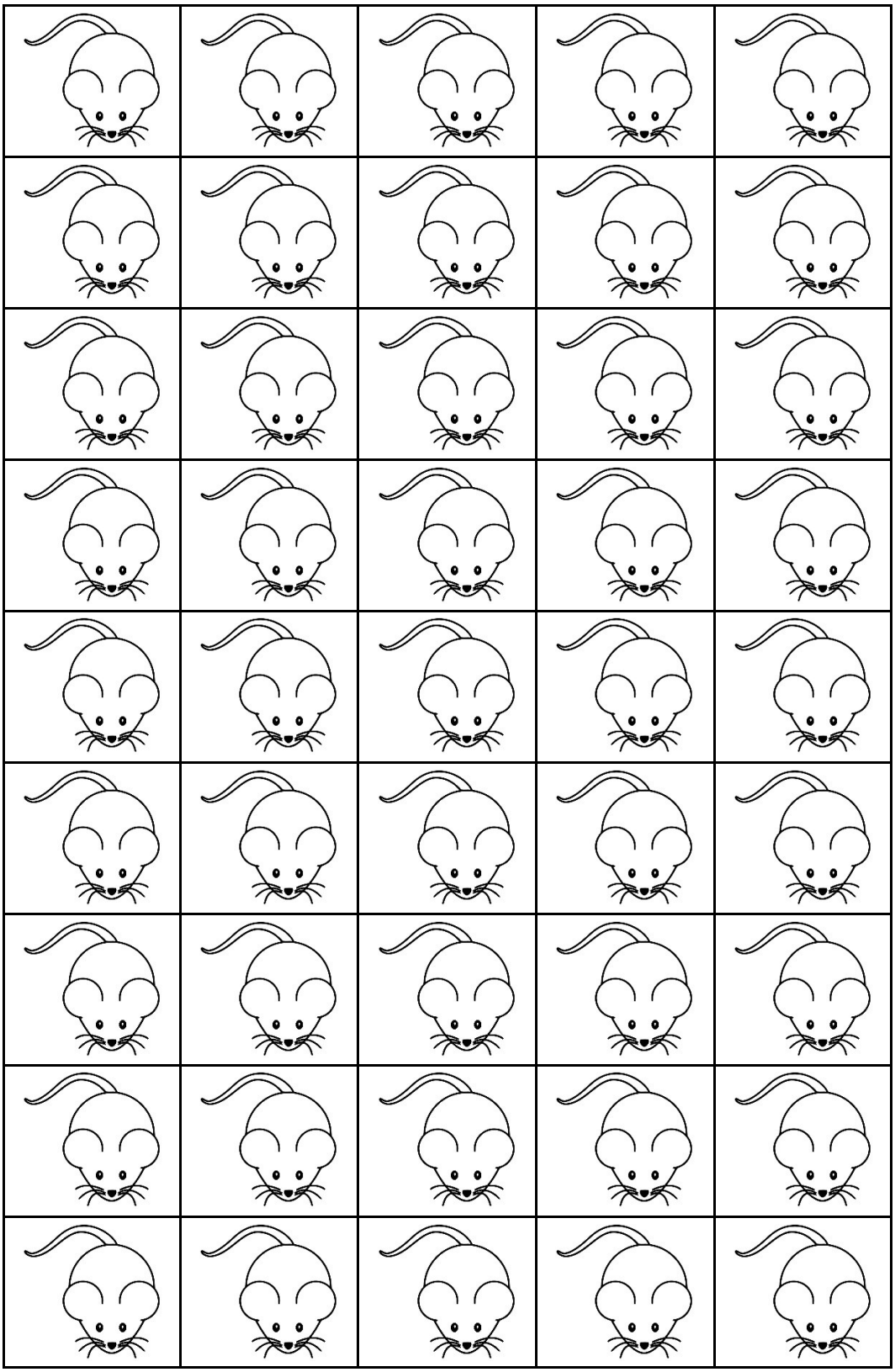

Solution - Série rouge - Nombres et calculs

La chouette a mangé **28 sourris**.

lundi	1	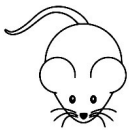
mardi	2	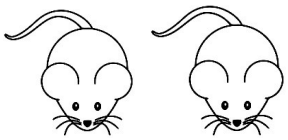
mercredi	3	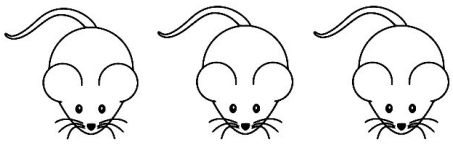
jeudi	4	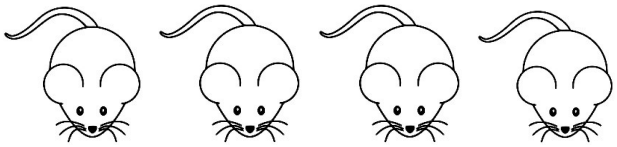
vendredi	5	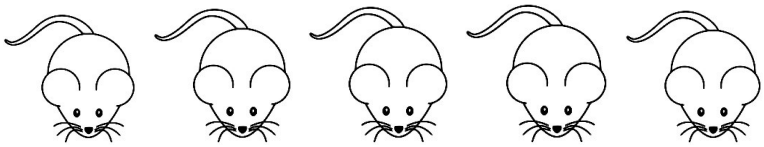
samedi	6	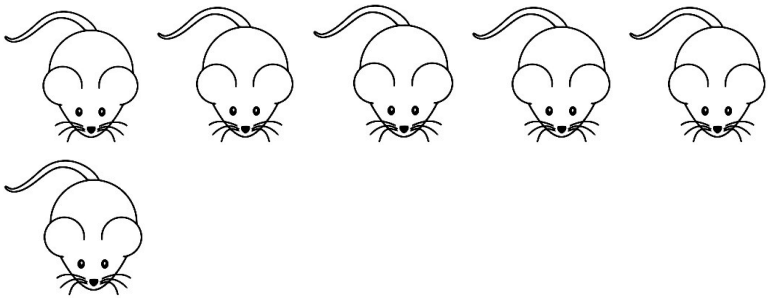
dimanch e	7	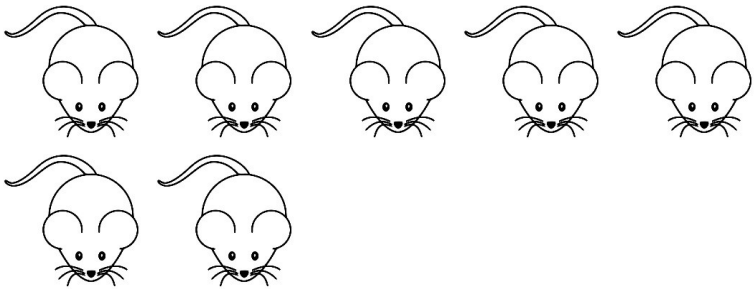