Série bleue - Nombres et calculs

LE GARAGISTE

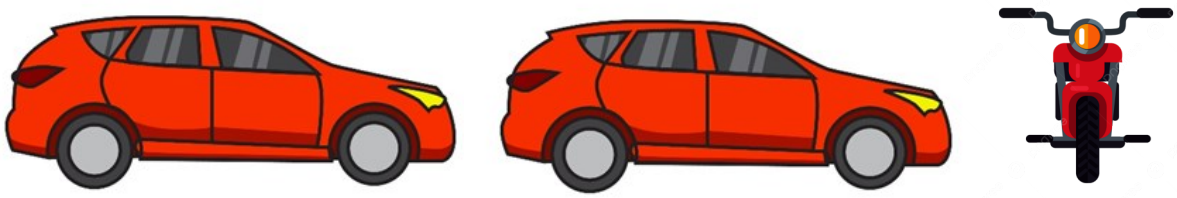

Un garagiste doit changer tous les pneus de plusieurs véhicules : deux voitures et une moto.

Combien doit-il changer de pneus en tout ?

Remarque
A disposition, une planche de pneus peut être proposée aux élèves. Cette planche peut aussi être remplacée par des jetons.

Série bleue - Nombres et calculs

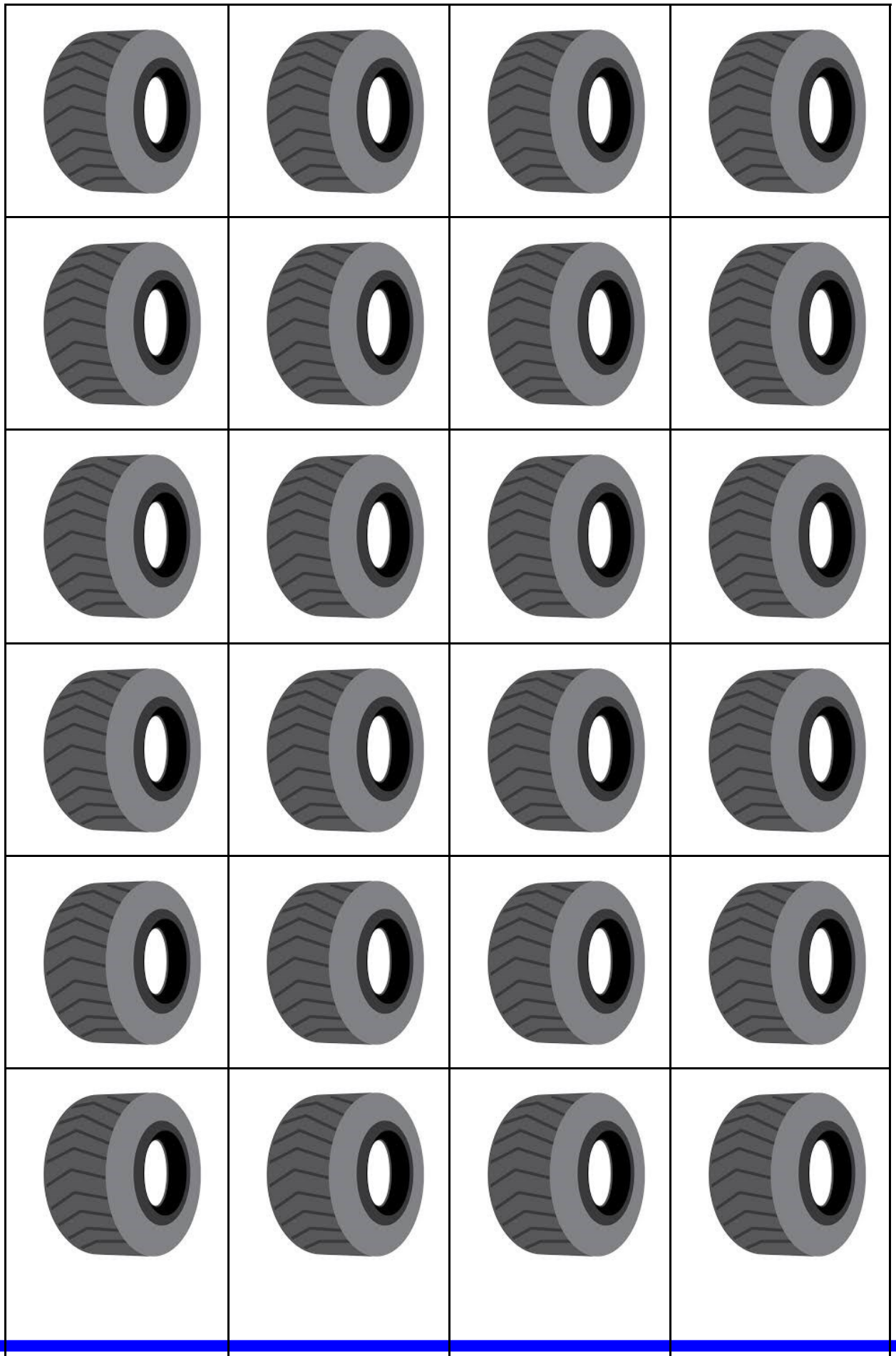

Solution - Série bleue - Nombres et calculs

LE GARAGISTE

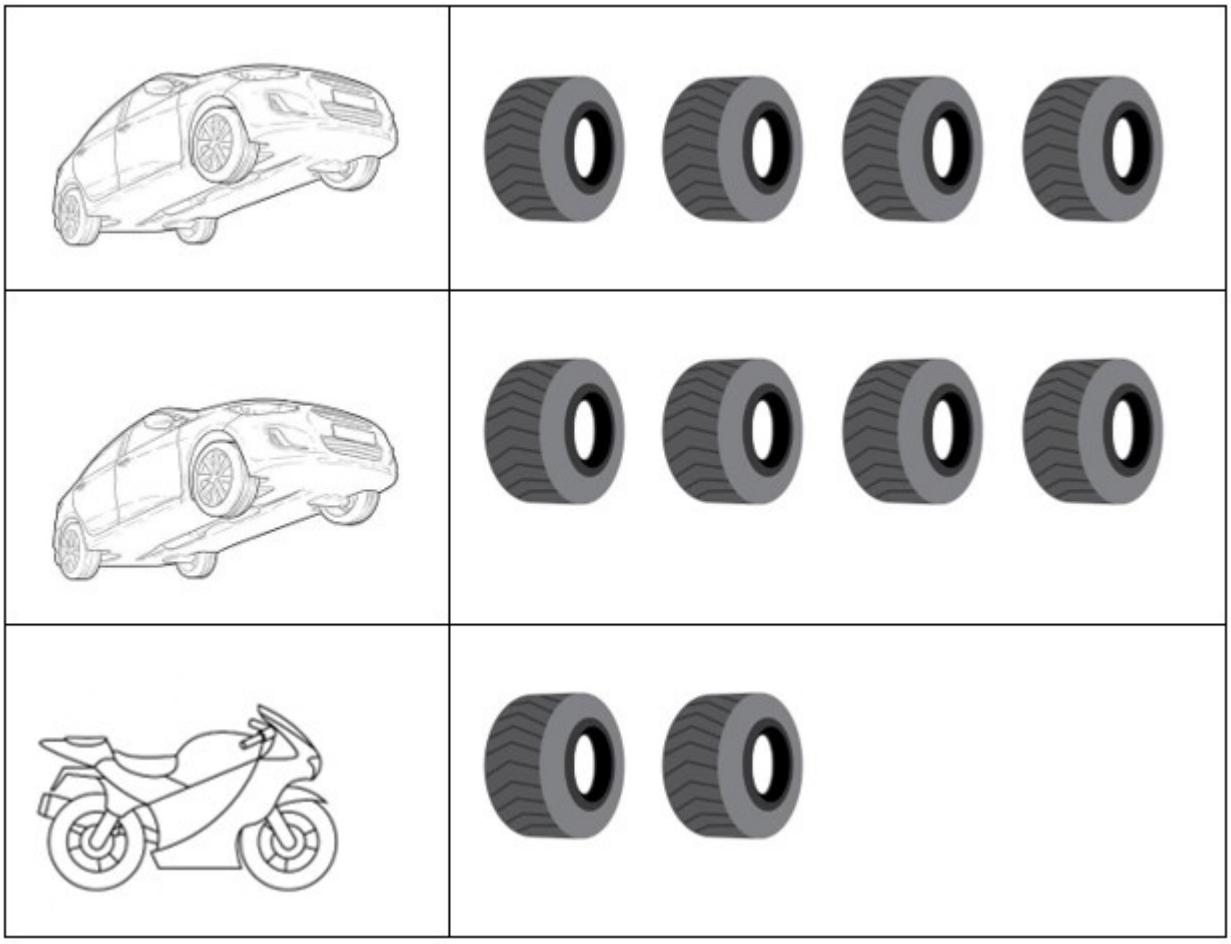

Le garagiste doit changer 10 pneus.