Série bleue - Grandeurs et mesures

LANCER DE POIDS

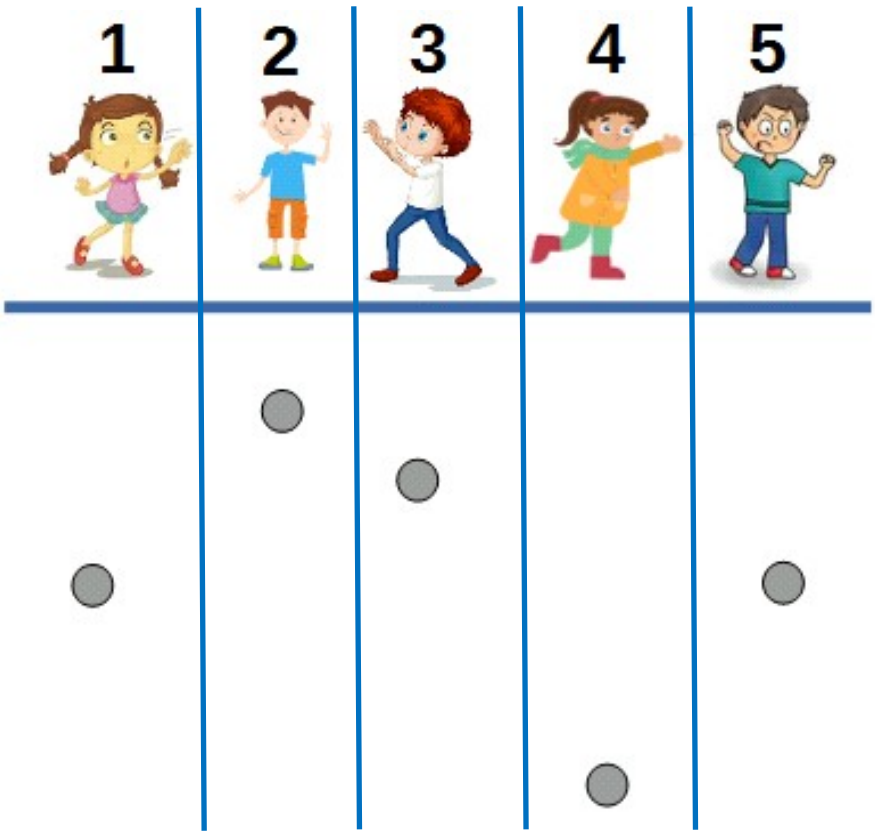

Aujourd'hui les enfants s'entraînent au lancer de poids.

Regarde bien le résultat de leur dernier lancer.

Qui a lancé le plus loin ? ☐

Qui a lancé le moins loin ? ☐

Qui a lancé le poids à la même distance ? ☐

<u>Remarque</u>
L'annexe est à agrandir au format A3 et du matériel (bandes de papier, pâte à modeler, bouts de ficelle…) peut être mis à disposition des élèves.

Série bleue - Grandeurs et mesures

ANNEXE

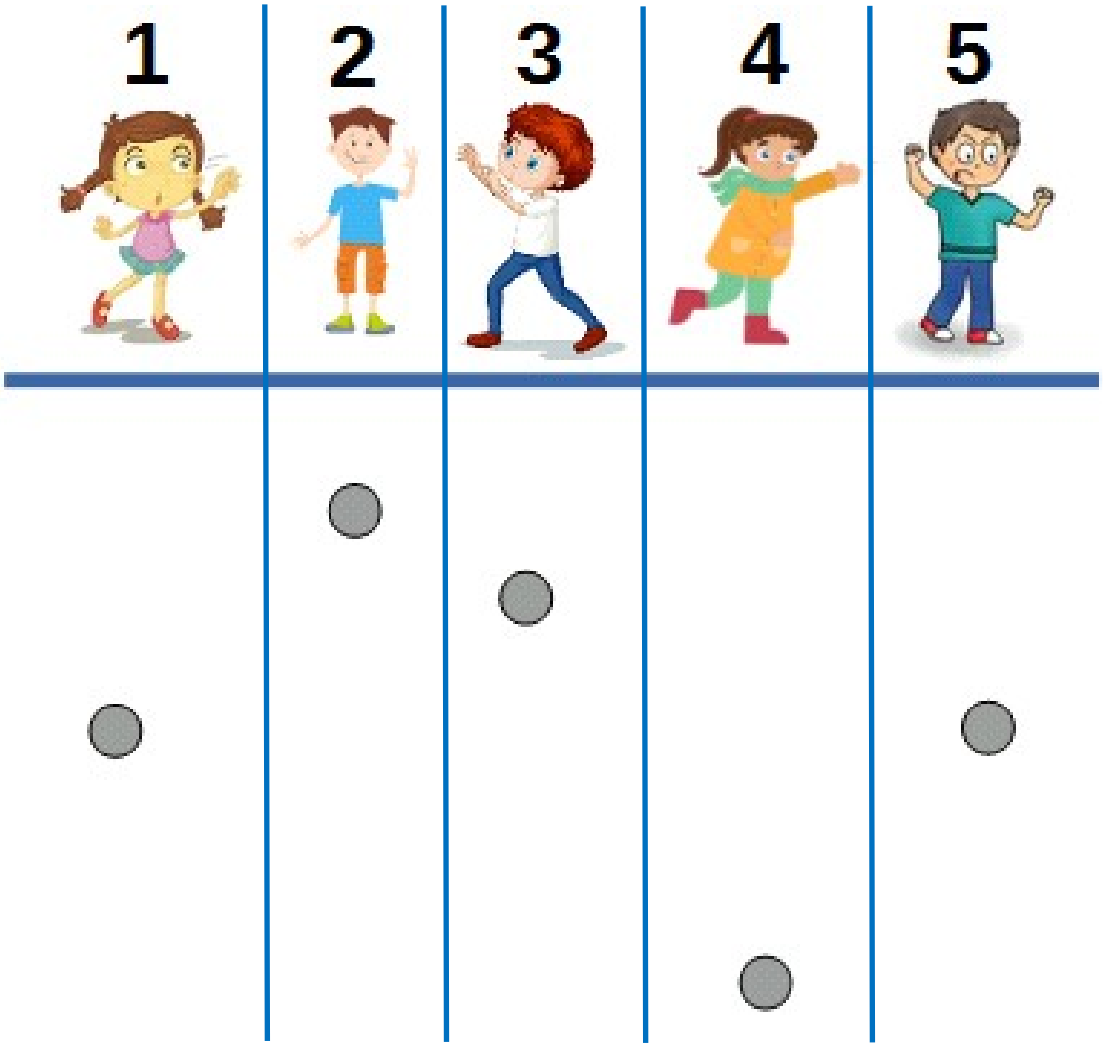

SOLUTION - Série bleue - Grandeurs et mesures

LANCER DE POIDS

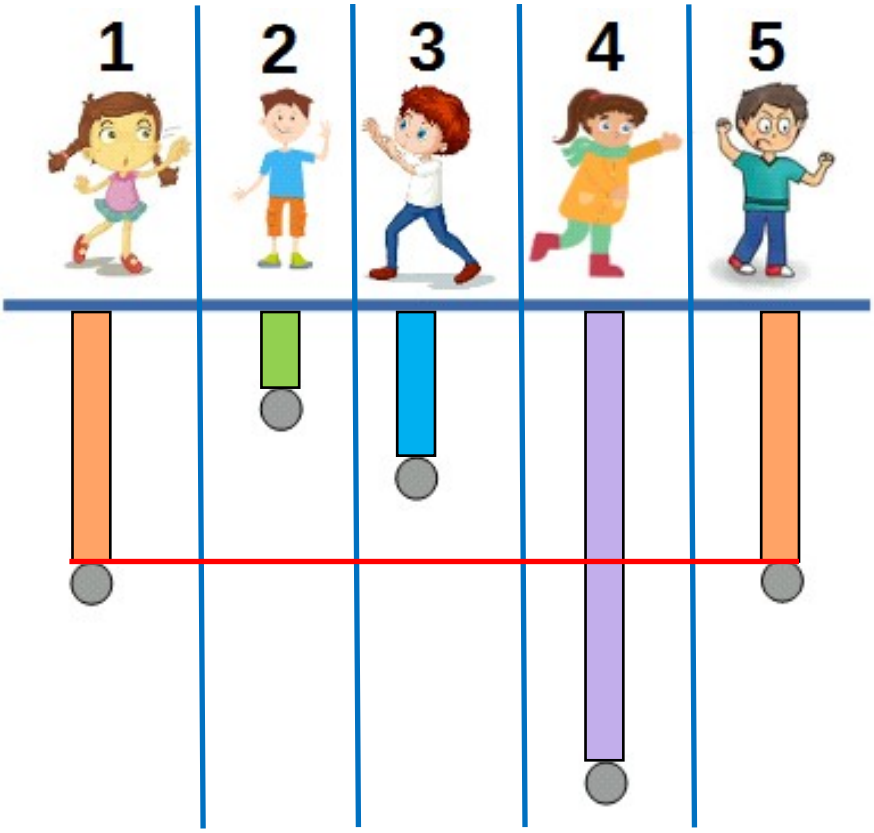

Qui a lancé le plus loin ? **4**

Qui a lancé le moins loin ? **2**

Qui a lancé le poids à la même distance ? **1 et 5**