LES BONBONS ET LES SUCETTES

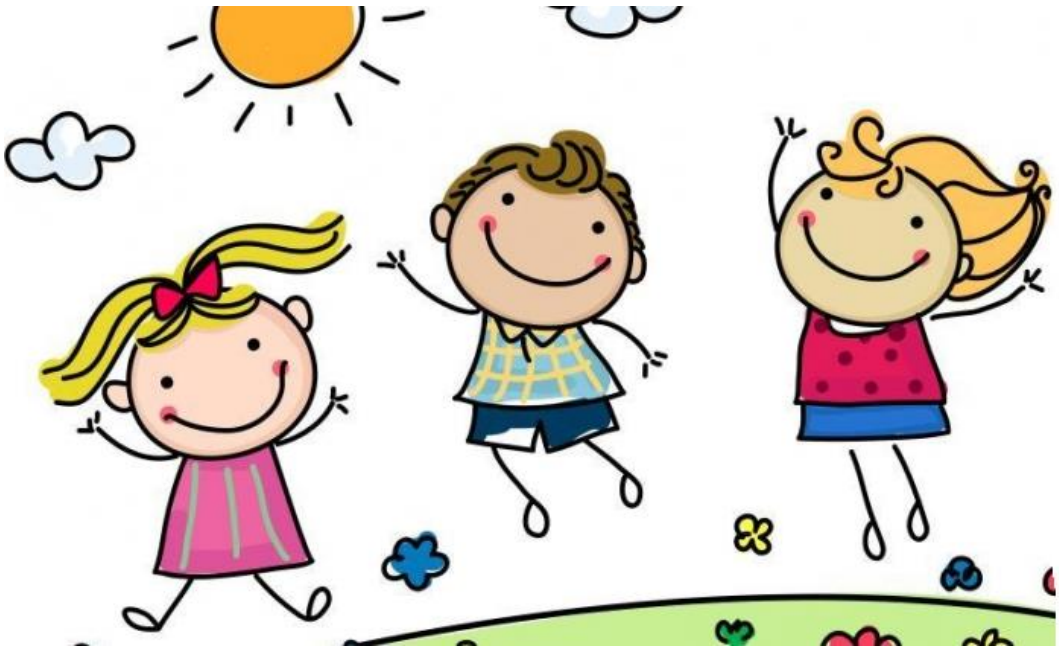

Voici mes copains !

Chaque enfant doit avoir 3 bonbons et 2 sucettes.

J'ai acheté au magasin 10 bonbons et 5 sucettes.

Ai-je acheté assez de bonbons et de sucettes pour chaque copain ?

Explique pourquoi !

Remarque :

- Il pourra être distribué aux élèves plus de bonbons et de sucettes que ceux achetés.

Série JAUNE – Nombres et Quantités

Planche Matériel (à découper) :

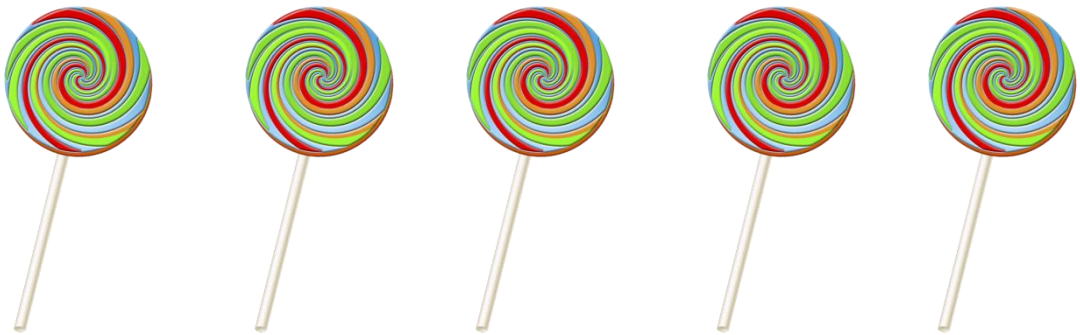

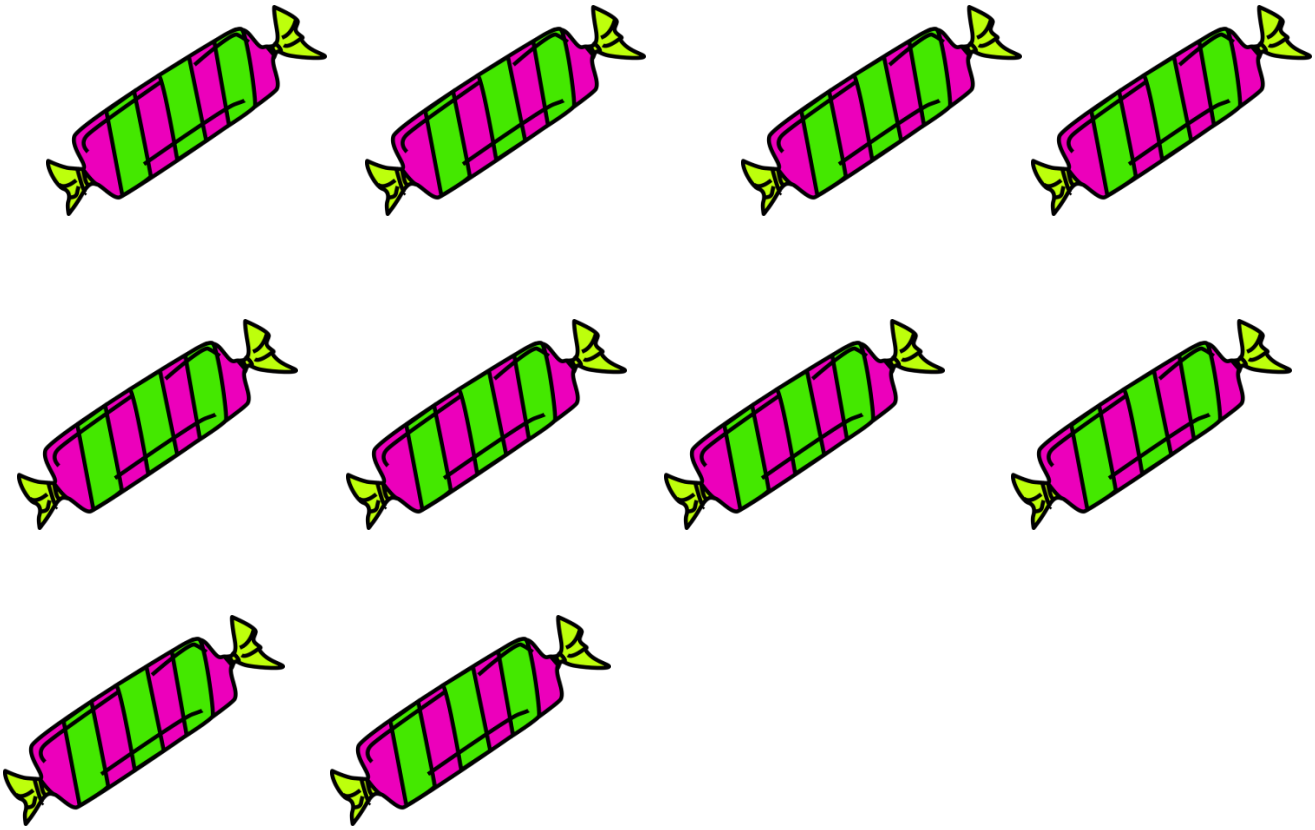

SOLUTION Série JAUNE – Nombres et Quantités

LES BONBONS ET LES SUCETTES

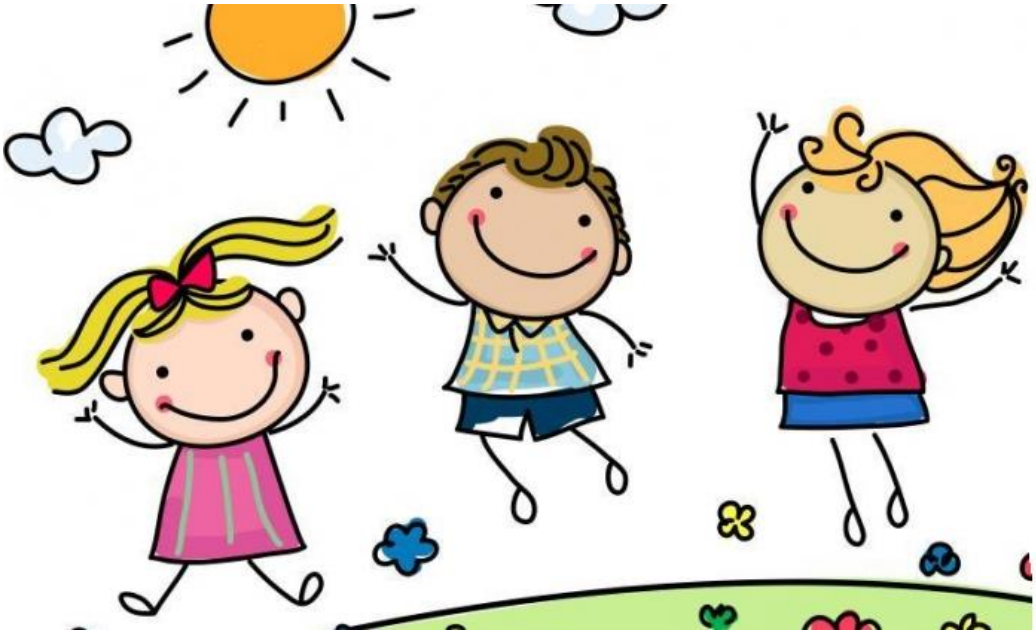

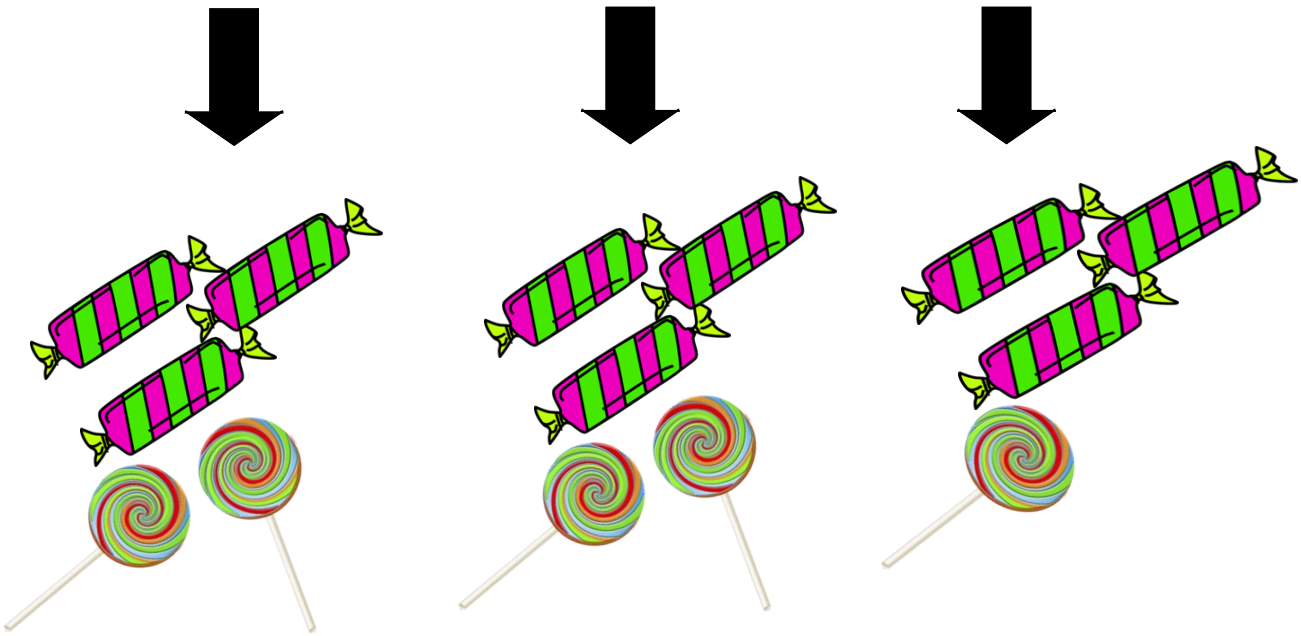

Il manque 1 sucette et il me reste 1 bonbon.

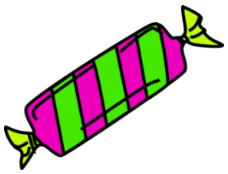