## Série verte – Géométrie

# Les losanges perdus

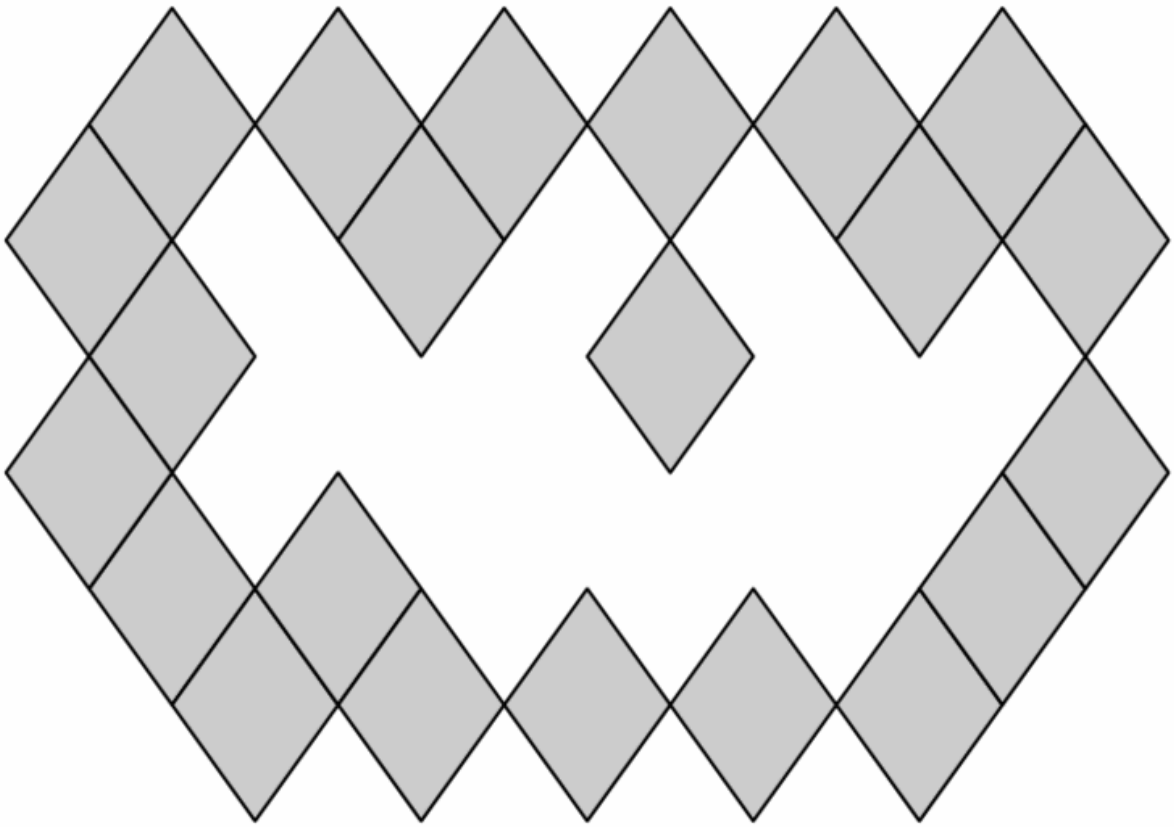

Antoine cherche à savoir combien de losanges il manque pour combler le trou dans la figure.
Trouve le nombre de losanges manquants.

*Adaptée : rallye mathématique des classes de CP et CE1 du Puy de Dôme Première Manche*

## Solution Série verte – Géométrie

# Les losanges perdus

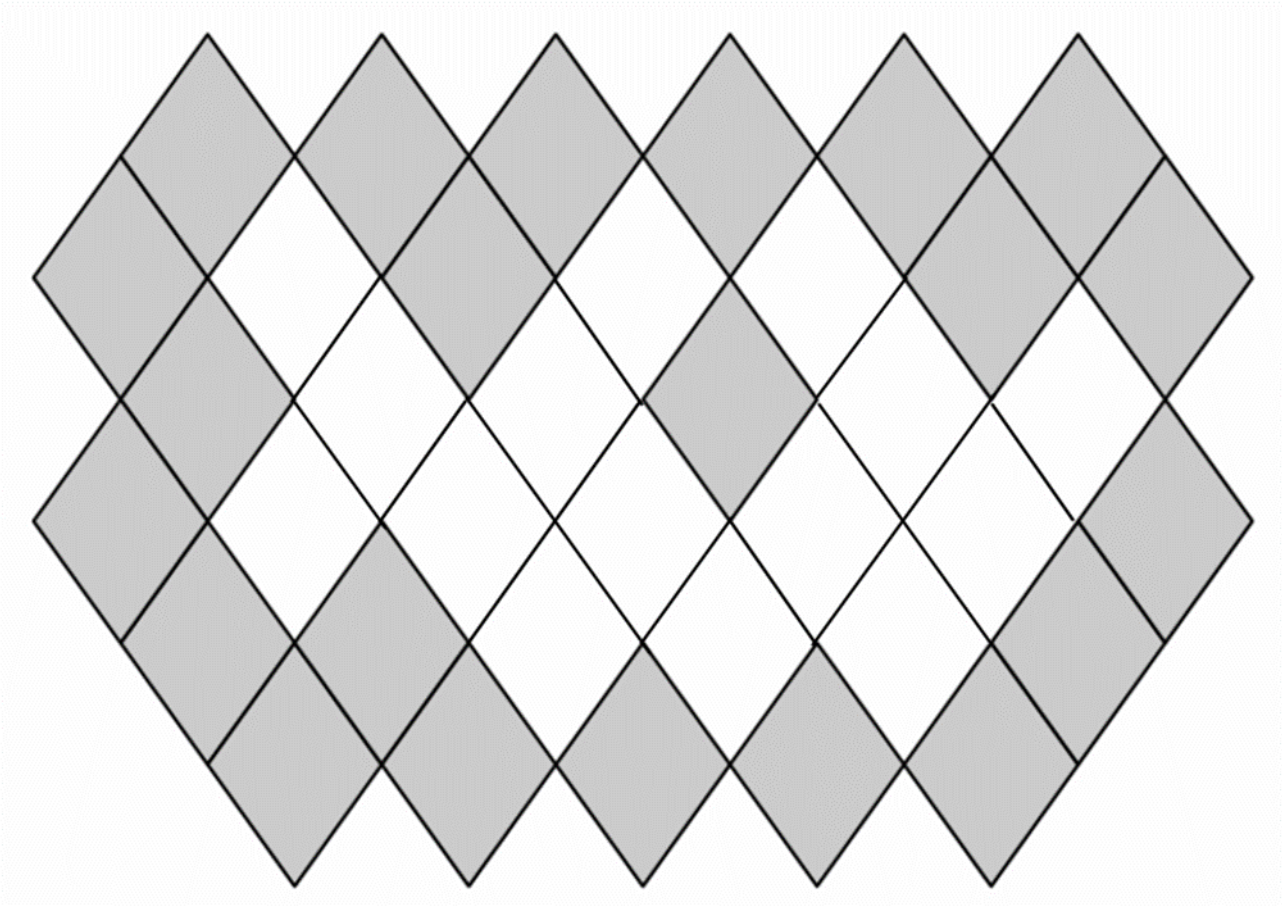

Il y a 15 losanges manquants.

# Solution Série verte – Géométrie

## Les losanges perdus

Classe de CP Ecole Marie Curie Ermont

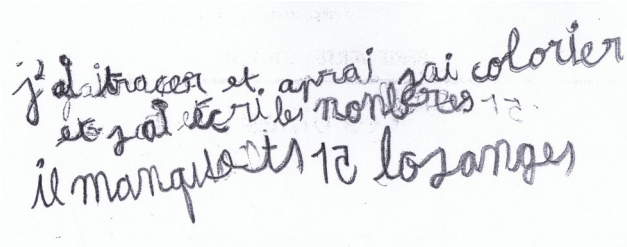


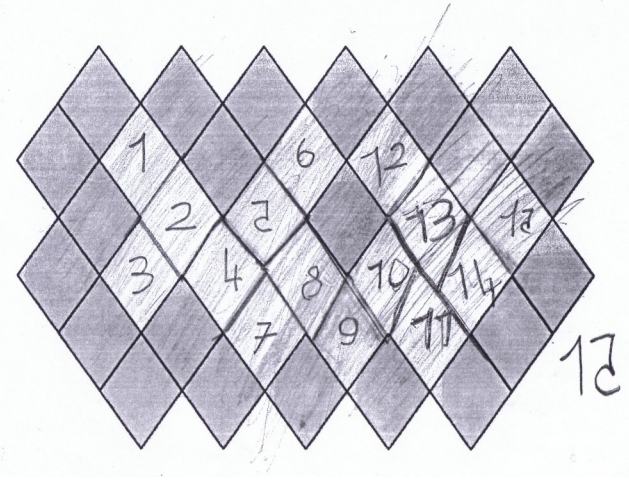


Classe de CP Ecole Charles Péguy Gonesse

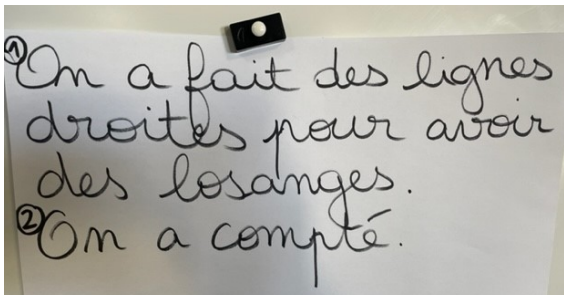


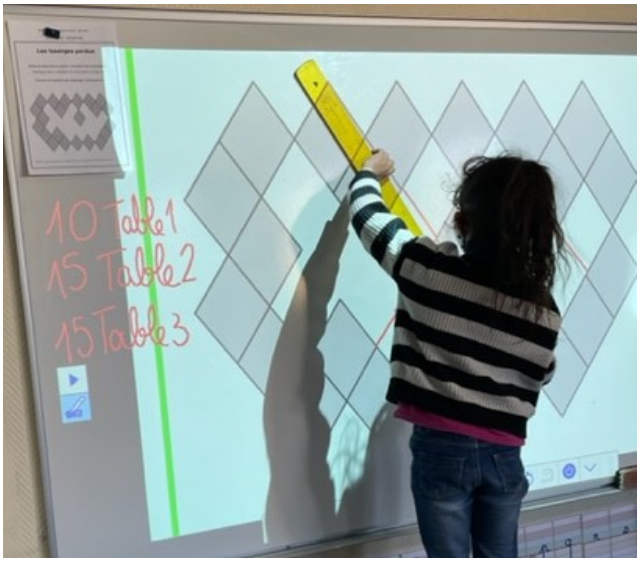


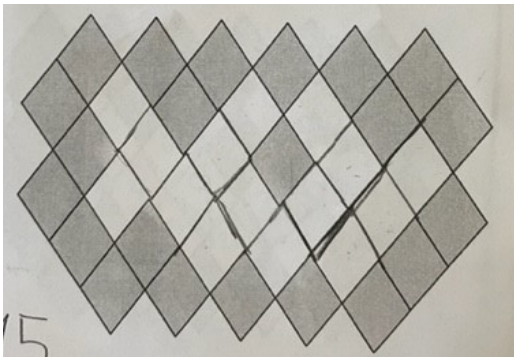

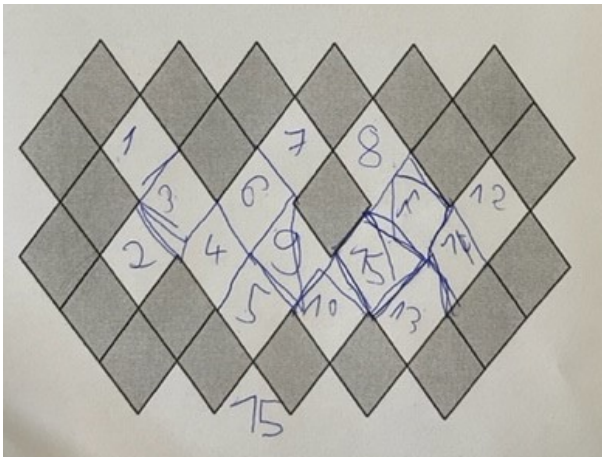


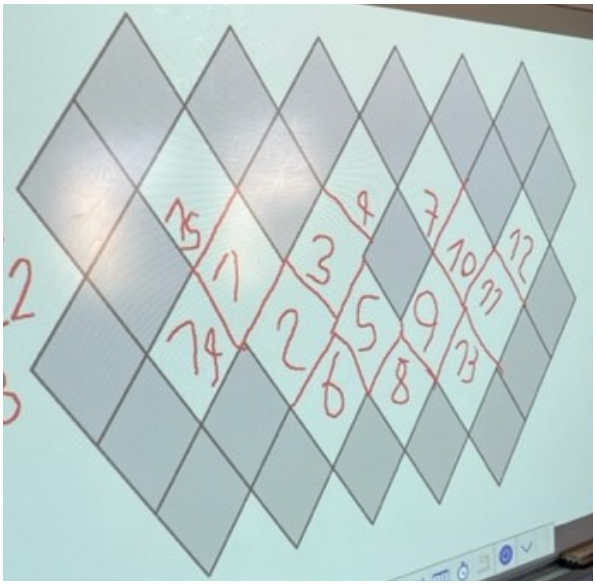