Série ROUGE – ESPACE ET GEOMETRIE

Mon beau château

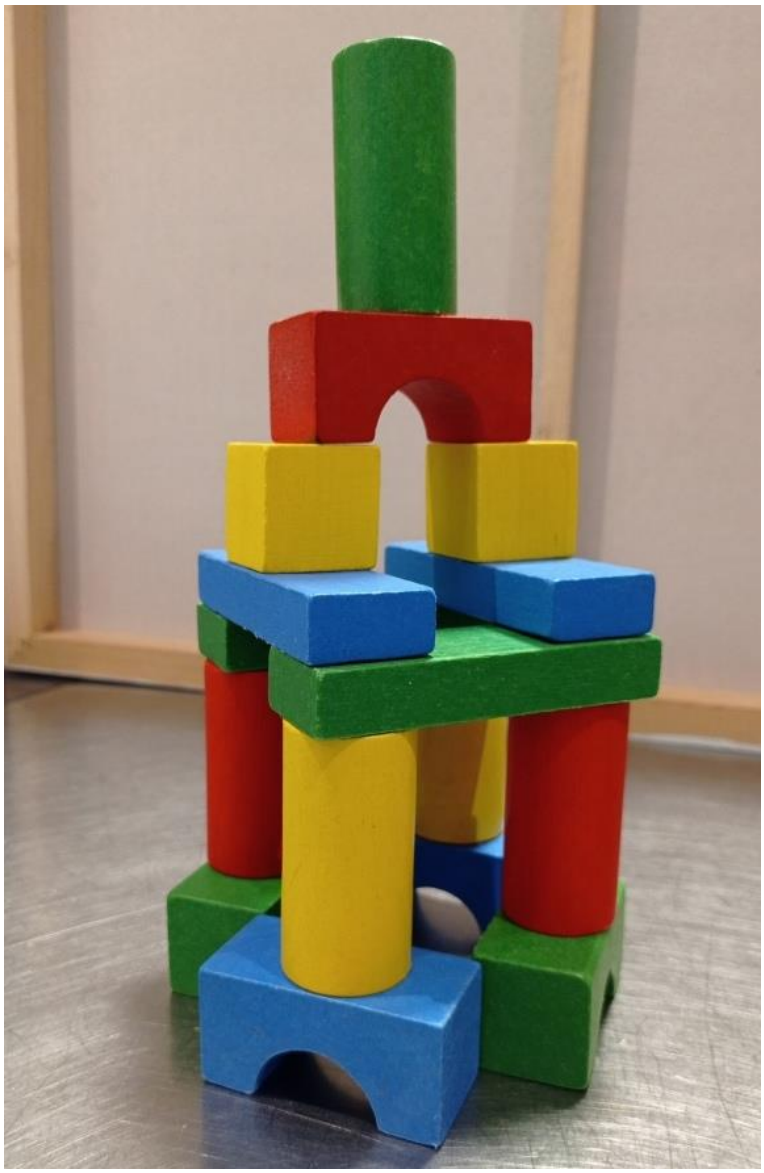

Jules et Ava ont construit un château avec un jeu de la classe. Voici la photo de leur réalisation !

Parmi les photos suivantes, laquelle correspond aux pièces utilisées. Justifie ta réponse.

Série ROUGE – ESPACE ET GEOMETRIE

❶

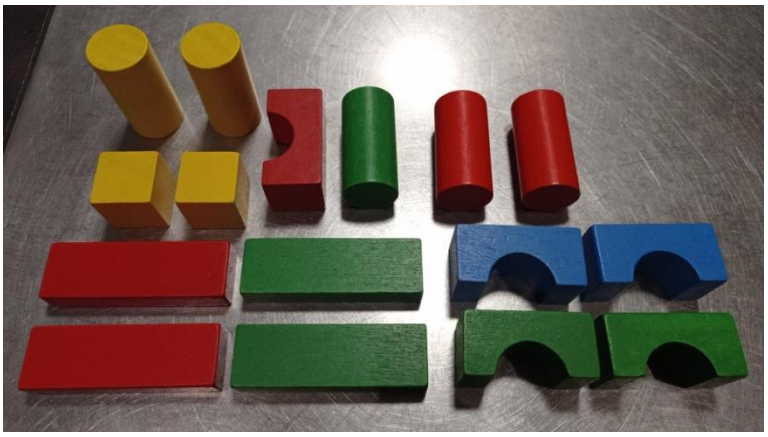

❷

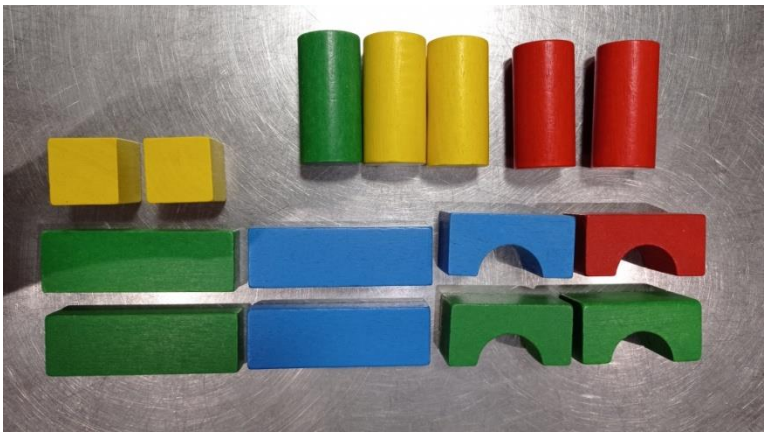

❸

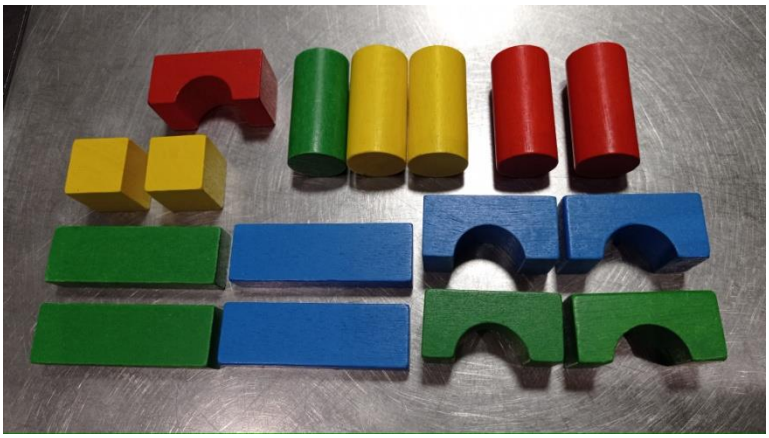

❹

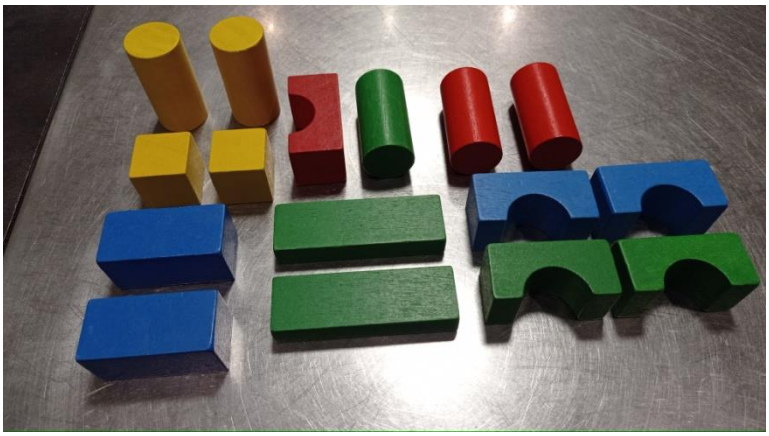

Série ROUGE – ESPACE ET GEOMETRIE

Mon beau château

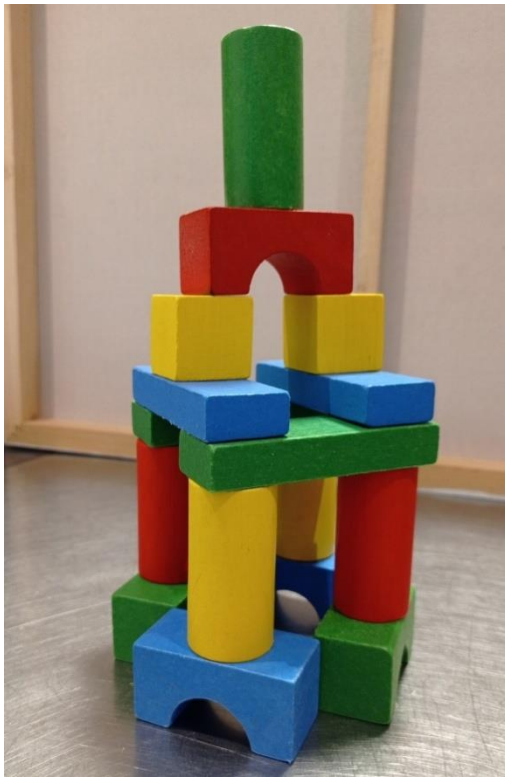

SOLUTION

❸

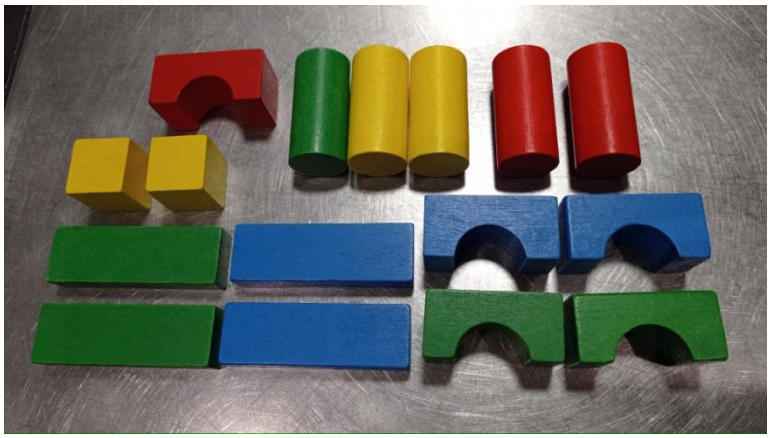