Série bleue - Grandeurs et mesures

Périmétrage

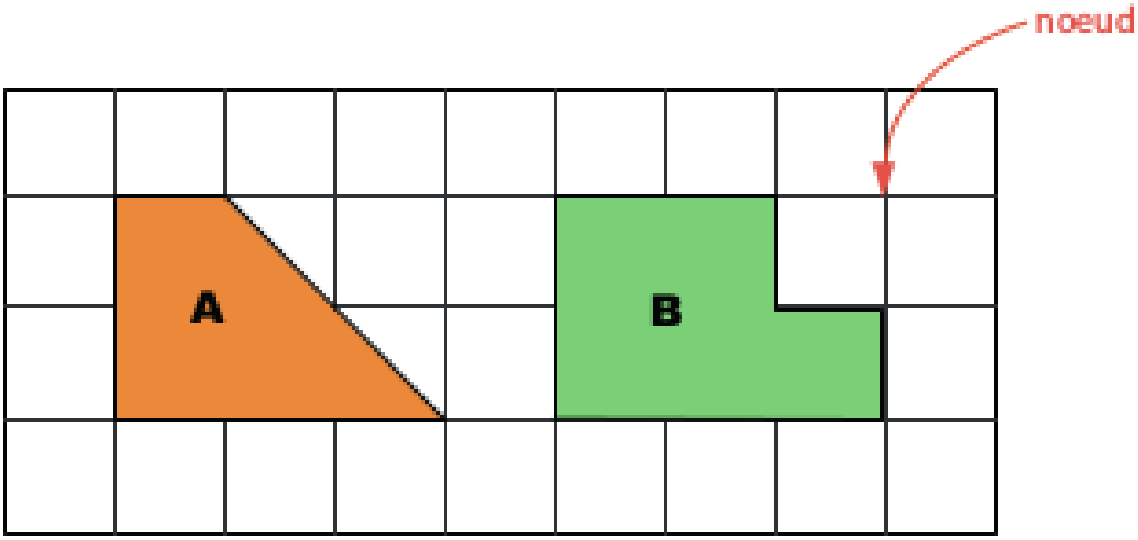

Construire trois figures dont les sommets sont des nœuds du quadrillage et qui ont le même périmètre que la figure A et la même aire que la figure B.

Issu du Rallye IREM Paris-Nord

Série bleue - Grandeurs et mesures

Périmétrage

Annexe 2 : papier brouillon utilisable pour chercher les épreuves 4 et 7.

Issu du Rallye IREM Paris-Nord

Solution Série bleue - Grandeurs et mesures

Périmétrage

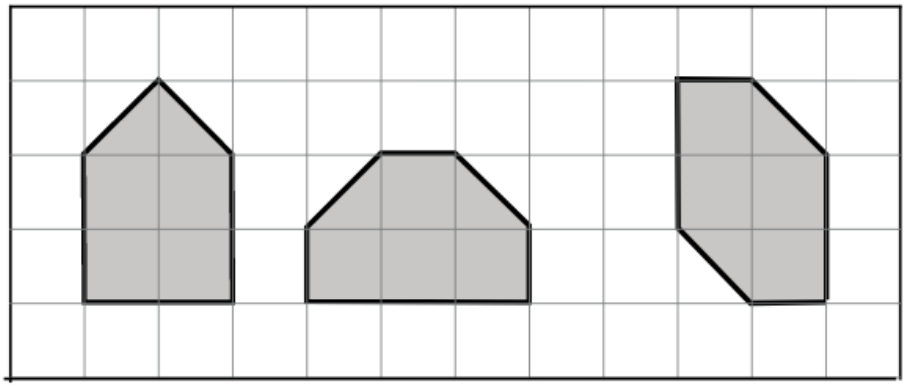

Le périmètre d'une figure doit mesurer "6 côtés + 2 diagonales" et l'aire 5 carrés. Les "deux diagonales" doivent inciter à partager un des 5 carrés en deux et à placer les deux demi-carrés autour des quatre autres.

Issu du Rallye IREM Paris-Nord